Séquence de Nombres Linéaires (D)

Remplissez les nombres qui manquent de chaque nombre linéaire.

1. 8248 8273 8298 8348 8373 8423

Différence commune: _____

2. 3280 3380 3880

Différence commune: _____

3. 951 1051 1251 1551 1651

Différence commune: _____

4. 6019 5969 5919 5869 5819 5719

Différence commune: _____

5. 6631 6581 6531 6431 6381 6331

Différence commune: _____

6. 9665 9690 9740 9765 9815

Différence commune: _____

7. 4278 4243 4238 4233

Différence commune: _____

8. 9320 9220 9120 8920 8820 8720 8620

Différence commune: _____

Séquence de Nombres Linéaires (D) Réponses

Remplissez les nombres qui manquent de chaque nombre linéaire.

1. 8223 8248 8273 8298 8323 8348 8373 8398 8423 8448

Différence commune: 25

2. 2980 3080 3180 3280 3380 3480 3580 3680 3780 3880

Différence commune: 100

3. 751 851 951 1051 1151 1251 1351 1451 1551 1651

Différence commune: 100

4. 6119 6069 6019 5969 5919 5869 5819 5769 5719 5669

Différence commune: -50

5. 6631 6581 6531 6481 6431 6381 6331 6281 6231 6181

Différence commune: -50

6. 9590 9615 9640 9665 9690 9715 9740 9765 9790 9815

Différence commune: 25

7. 4278 4273 4268 4263 4258 4253 4248 4243 4238 4233

Différence commune: -5

8. 9520 9420 9320 9220 9120 9020 8920 8820 8720 8620

Différence commune: -100