Séquence de Nombres Linéaires (D)

Remplissez les nombres qui manquent de chaque nombre linéaire.

1. 827 777 677 627 577 527 427 377

Différence commune: _____

2. 3131 2831 2631 2531

Différence commune: _____

3. 2988 2983 2968 2963 2958 2948

Différence commune: _____

4. 9725 9625 9525 9325 9225 9025 8925

Différence commune: _____

5. 6178 6128 6028 5978 5878 5828 5728

Différence commune: _____

6. 7174 7164 7124

Différence commune: _____

7. 7681 7531 7456 7306 7231

Différence commune: _____

8. 4460 4445 4440 4430

Différence commune: _____

Séquence de Nombres Linéaires (D) Réponses

Remplissez les nombres qui manquent de chaque nombre linéaire.

1. 827 777 **727** 677 627 577 527 **477** 427 377

Différence commune: **-50**

2. **3331** **3231** 3131 **3031** **2931** 2831 **2731** 2631 2531 **2431**

Différence commune: **-100**

3. **2993** 2988 2983 **2978** **2973** 2968 2963 2958 **2953** 2948

Différence commune: **-5**

4. 9725 9625 9525 **9425** 9325 9225 **9125** 9025 8925 **8825**

Différence commune: **-100**

5. 6178 6128 **6078** 6028 5978 **5928** 5878 5828 **5778** 5728

Différence commune: **-50**

6. **7184** 7174 7164 **7154** **7144** **7134** 7124 **7114** **7104** **7094**

Différence commune: **-10**

7. **7756** 7681 **7606** 7531 7456 **7381** 7306 7231 **7156** **7081**

Différence commune: **-75**

8. **4470** **4465** 4460 **4455** **4450** 4445 4440 **4435** 4430 **4425**

Différence commune: **-5**