Séquence de Nombres Linéaires (J)

Remplissez les nombres qui manquent de chaque nombre linéaire.

1.

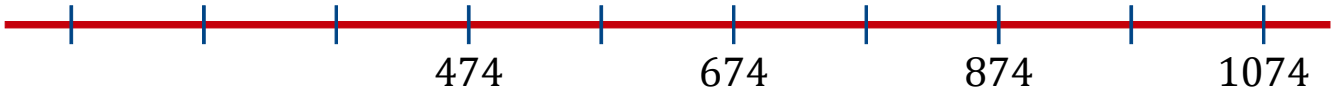

Différence commune: _____

2.

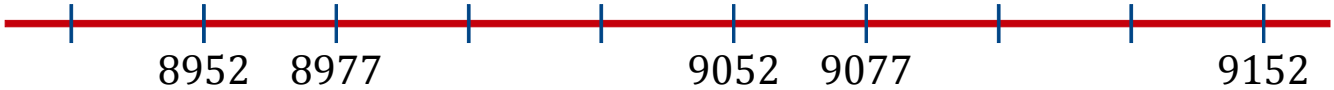

Différence commune: _____

3.

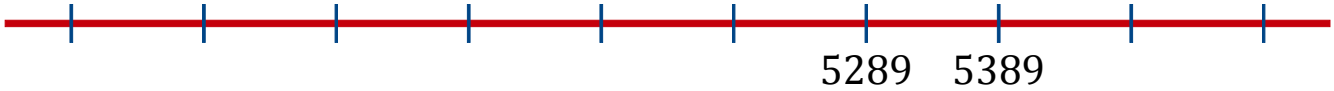

Différence commune: _____

4.

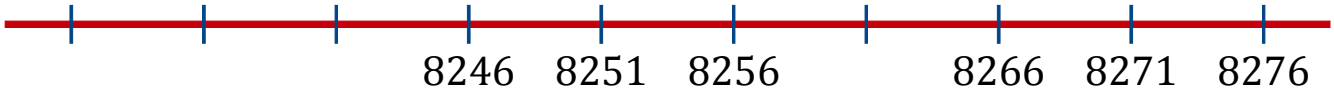

Différence commune: _____

5.

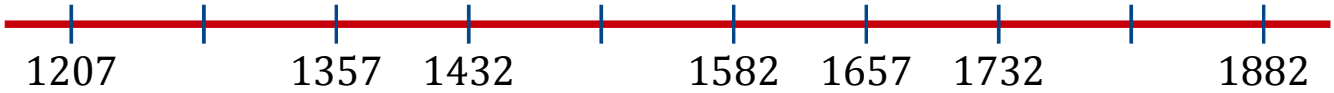

Différence commune: _____

6.

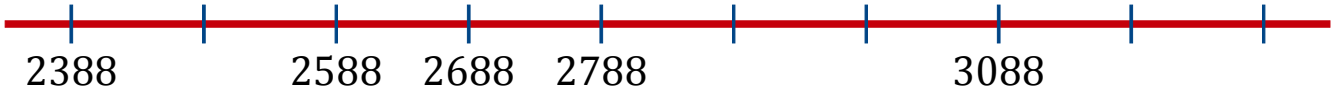

Différence commune: _____

7.

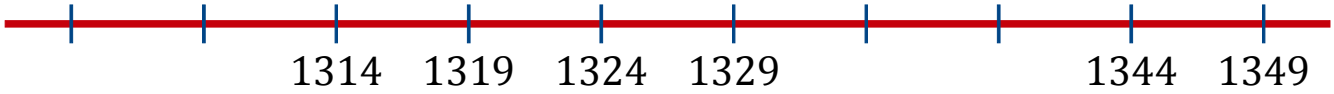

Différence commune: _____

8.

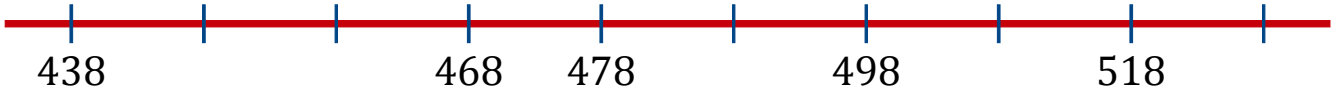

Différence commune: _____

Séquence de Nombres Linéaires (J) Réponses

Remplissez les nombres qui manquent de chaque nombre linéaire.

1. 174 274 374 474 574 674 774 874 974 1074

Différence commune: 100

2. 8927 8952 8977 9002 9027 9052 9077 9102 9127 9152

Différence commune: 25

3. 4689 4789 4889 4989 5089 5189 5289 5389 5489 5589

Différence commune: 100

4. 8231 8236 8241 8246 8251 8256 8261 8266 8271 8276

Différence commune: 5

5. 1207 1282 1357 1432 1507 1582 1657 1732 1807 1882

Différence commune: 75

6. 2388 2488 2588 2688 2788 2888 2988 3088 3188 3288

Différence commune: 100

7. 1304 1309 1314 1319 1324 1329 1334 1339 1344 1349

Différence commune: 5

8. 438 448 458 468 478 488 498 508 518 528

Différence commune: 10