Fréquences des articles de Pâques (J)

Nom: _____ Date: _____ Note: _____

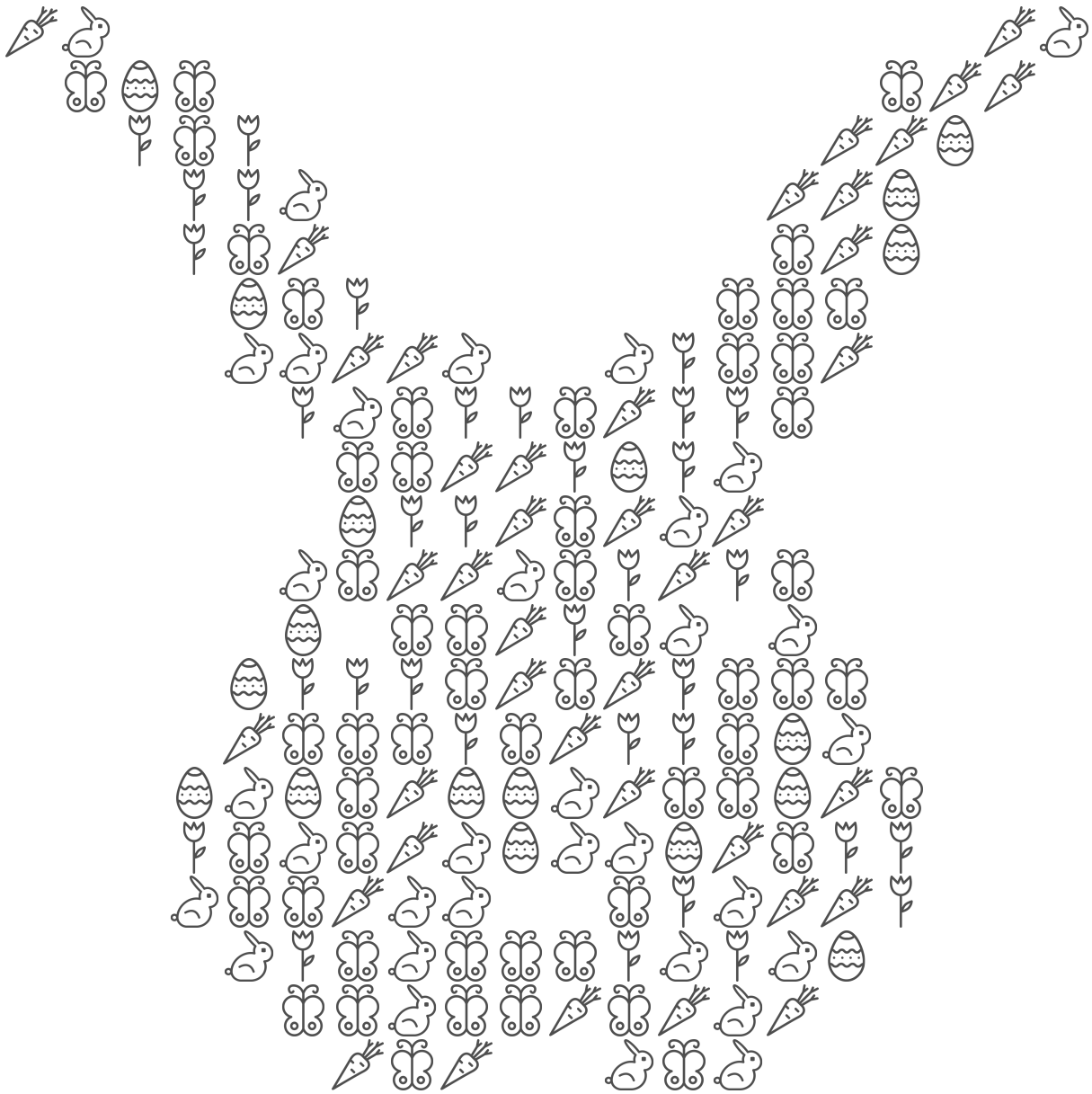

Déterminez la fréquence, la fréquence relative et le pourcentage (à une décimale près) de chaque élément.

Article	Fréquence	Fréquence relative	Pourcentage

Joyeuses Pâques de MathsLibres.com !

Fréquences des articles de Pâques (J) Réponses

Nom: _____ Date: _____ Note: _____

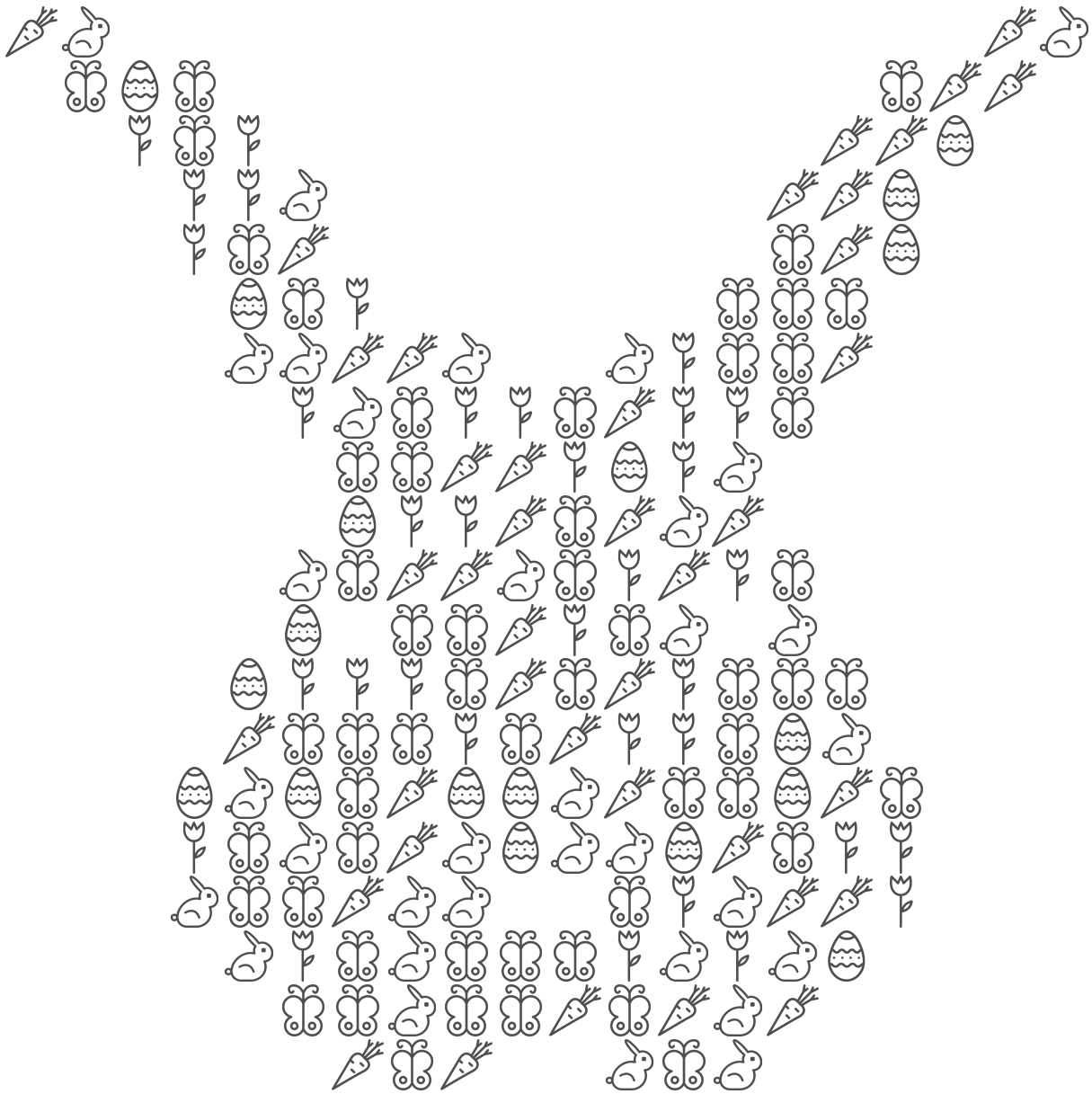

Déterminez la fréquence, la fréquence relative et le pourcentage (à une décimale près) de chaque élément.

Article	Fréquence	Fréquence relative	Pourcentage
	55	$55/180 = 11/36$	30.6%
	40	$40/180 = 2/9$	22.2%
	18	$18/180 = 1/10$	10%
	33	$33/180 = 11/60$	18.3%
	34	$34/180 = 17/90$	18.9%

Joyeuses Pâques de MathsLibres.com !