Fréquences des articles de Pâques (I)

Nom: _____ Date: _____ Note: _____

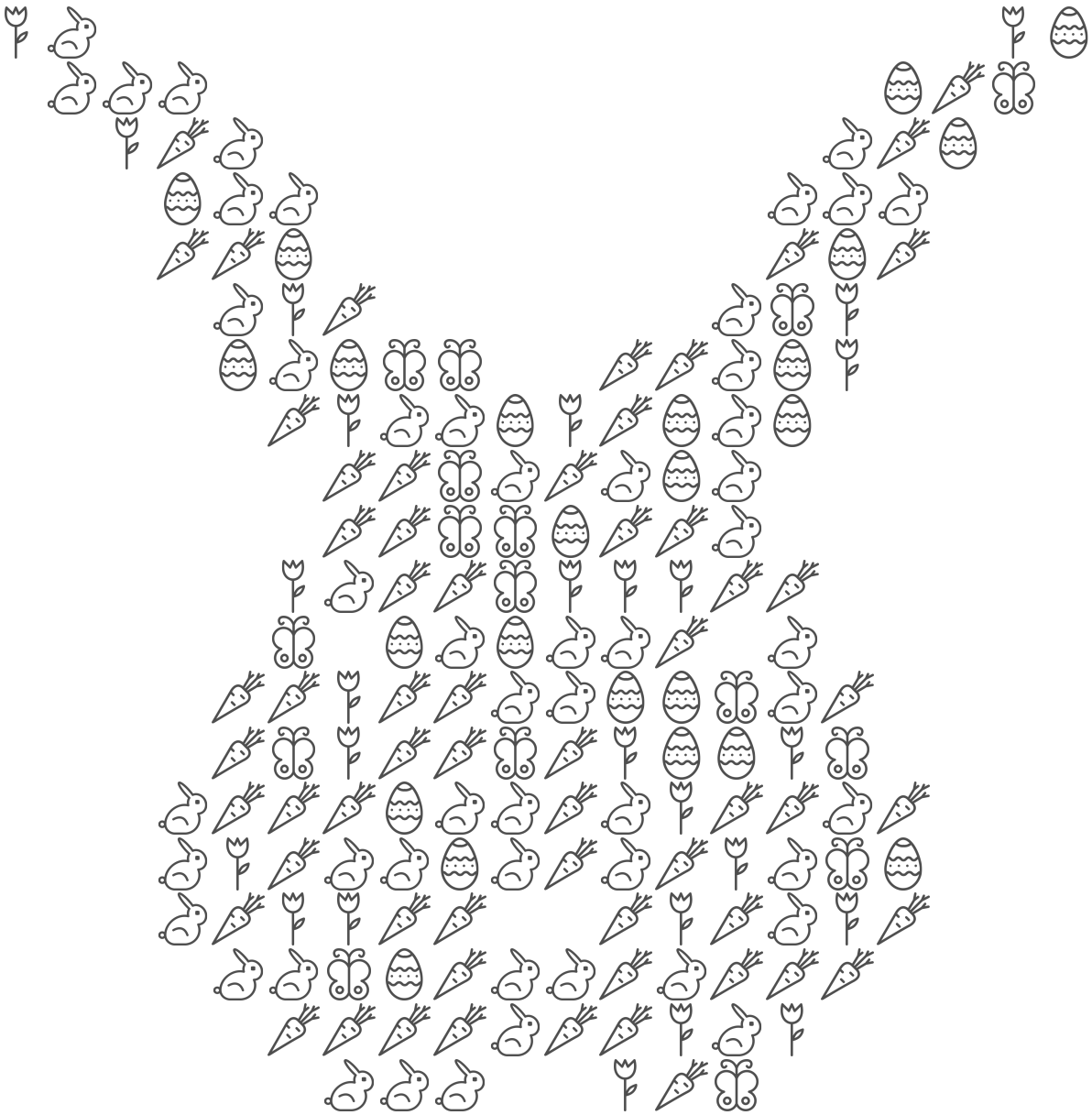

Déterminez la fréquence, la fréquence relative et le pourcentage (à une décimale près) de chaque élément.

Article	Fréquence	Fréquence relative	Pourcentage

Joyeuses Pâques de MathsLibres.com !

Fréquences des articles de Pâques (I) Réponses

Nom: _____ Date: _____ Note: _____

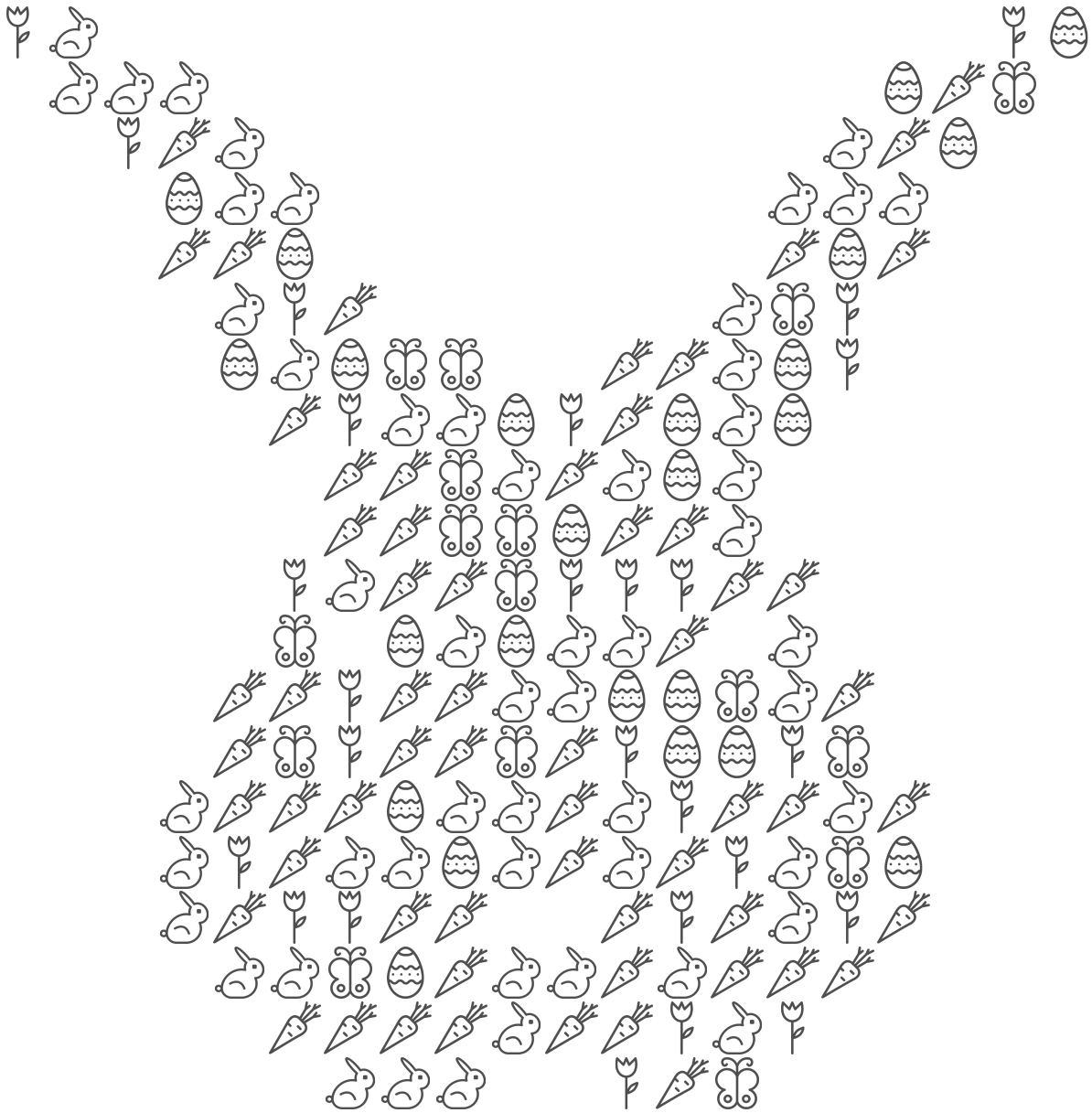

Déterminez la fréquence, la fréquence relative et le pourcentage (à une décimale près) de chaque élément.

Article	Fréquence	Fréquence relative	Pourcentage
	16	$16/180 = 4/45$	8.9%
	61	$61/180$	33.9%
	24	$24/180 = 2/15$	13.3%
	53	$53/180$	29.4%
	26	$26/180 = 13/90$	14.4%

Joyeuses Pâques de MathsLibres.com !