Fréquences des articles de Pâques (E)

Nom: _____ Date: _____ Note: _____

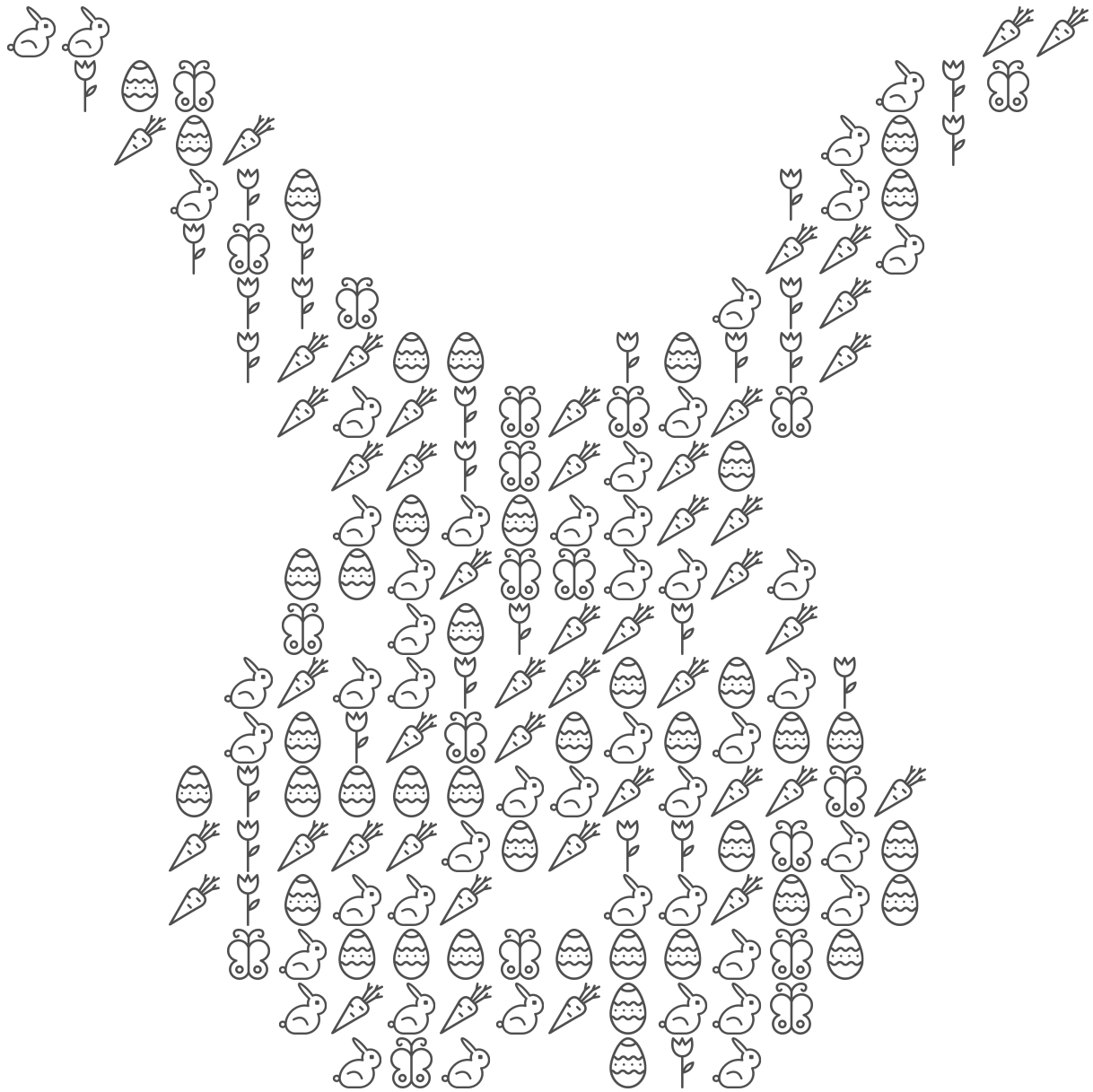

Déterminez la fréquence, la fréquence relative et le pourcentage (à une décimale près) de chaque élément.

Article	Fréquence	Fréquence relative	Pourcentage

Joyeuses Pâques de MathsLibres.com !

Fréquences des articles de Pâques (E) Réponses

Nom: _____ Date: _____ Note: _____

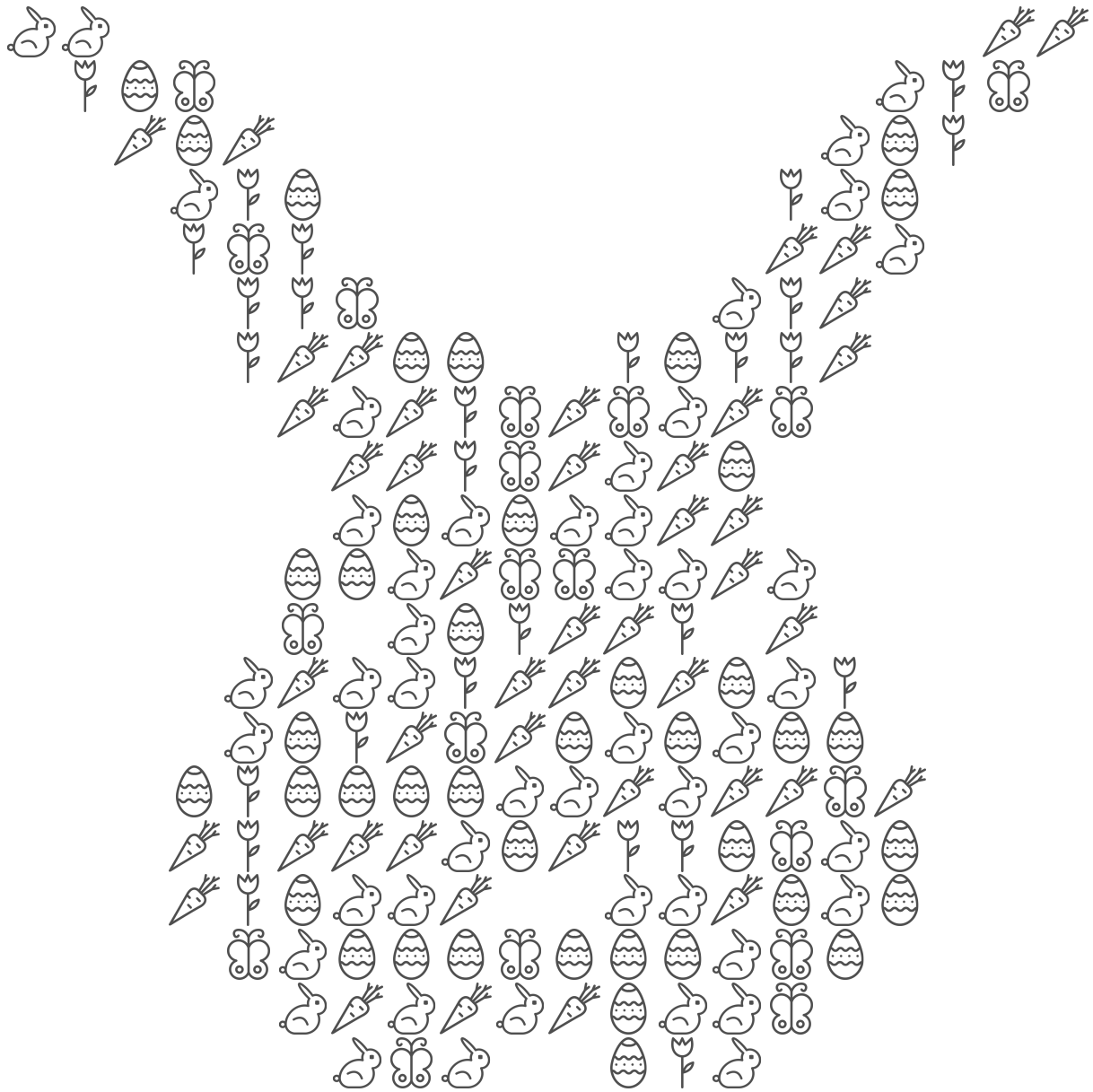

Déterminez la fréquence, la fréquence relative et le pourcentage (à une décimale près) de chaque élément.

Article	Fréquence	Fréquence relative	Pourcentage
	19	$19/180$	10.6%
	46	$46/180 = 23/90$	25.6%
	41	$41/180$	22.8%
	47	$47/180$	26.1%
	27	$27/180 = 3/20$	15%

Joyeuses Pâques de MathsLibres.com !