Fréquences des articles de Pâques (C)

Nom: _____ Date: _____ Note: _____

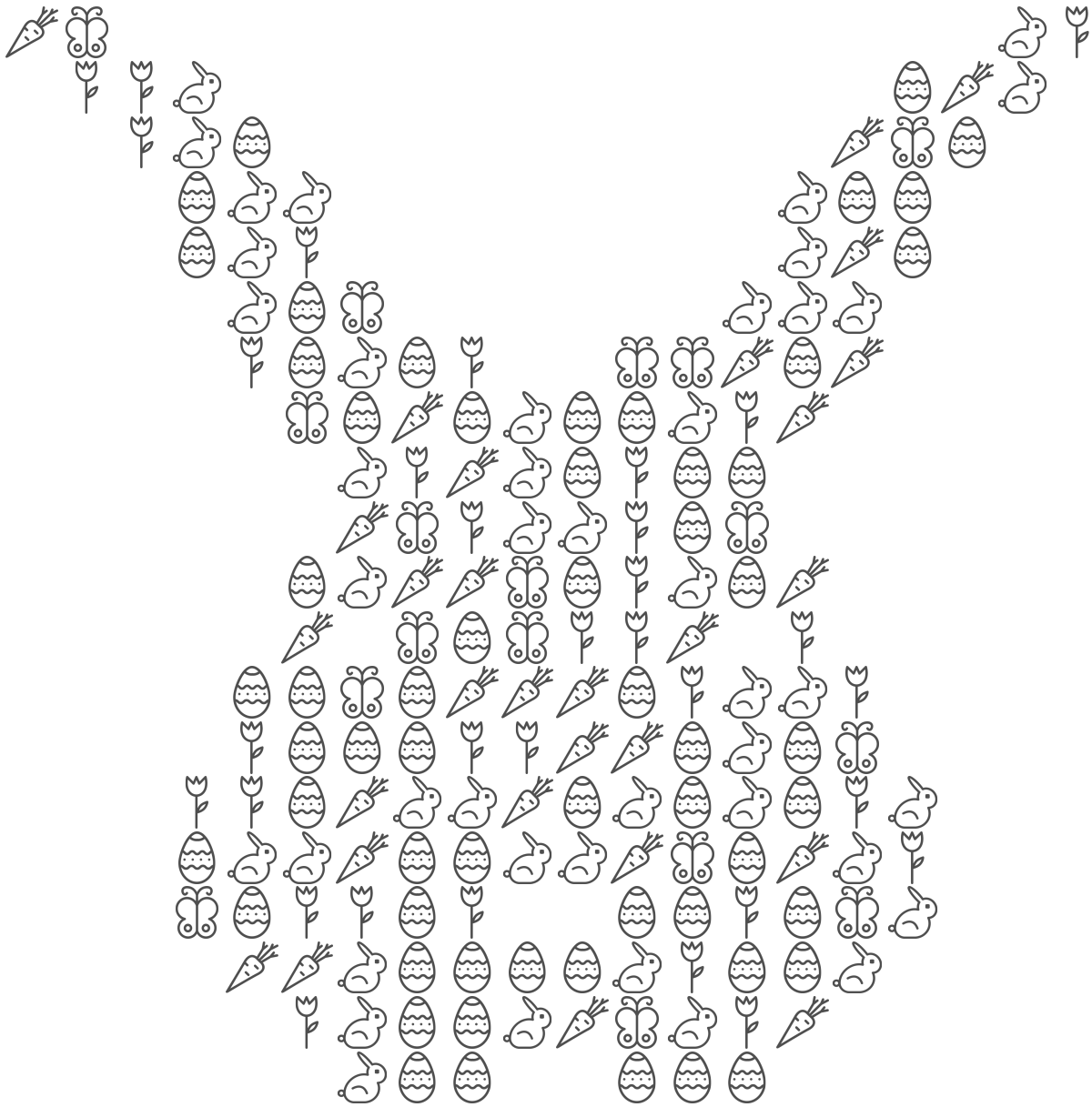

Déterminez la fréquence, la fréquence relative et le pourcentage (à une décimale près) de chaque élément.

Article	Fréquence	Fréquence relative	Pourcentage

Joyeuses Pâques de MathsLibres.com !

Fréquences des articles de Pâques (C) Réponses

Nom: _____ Date: _____ Note: _____

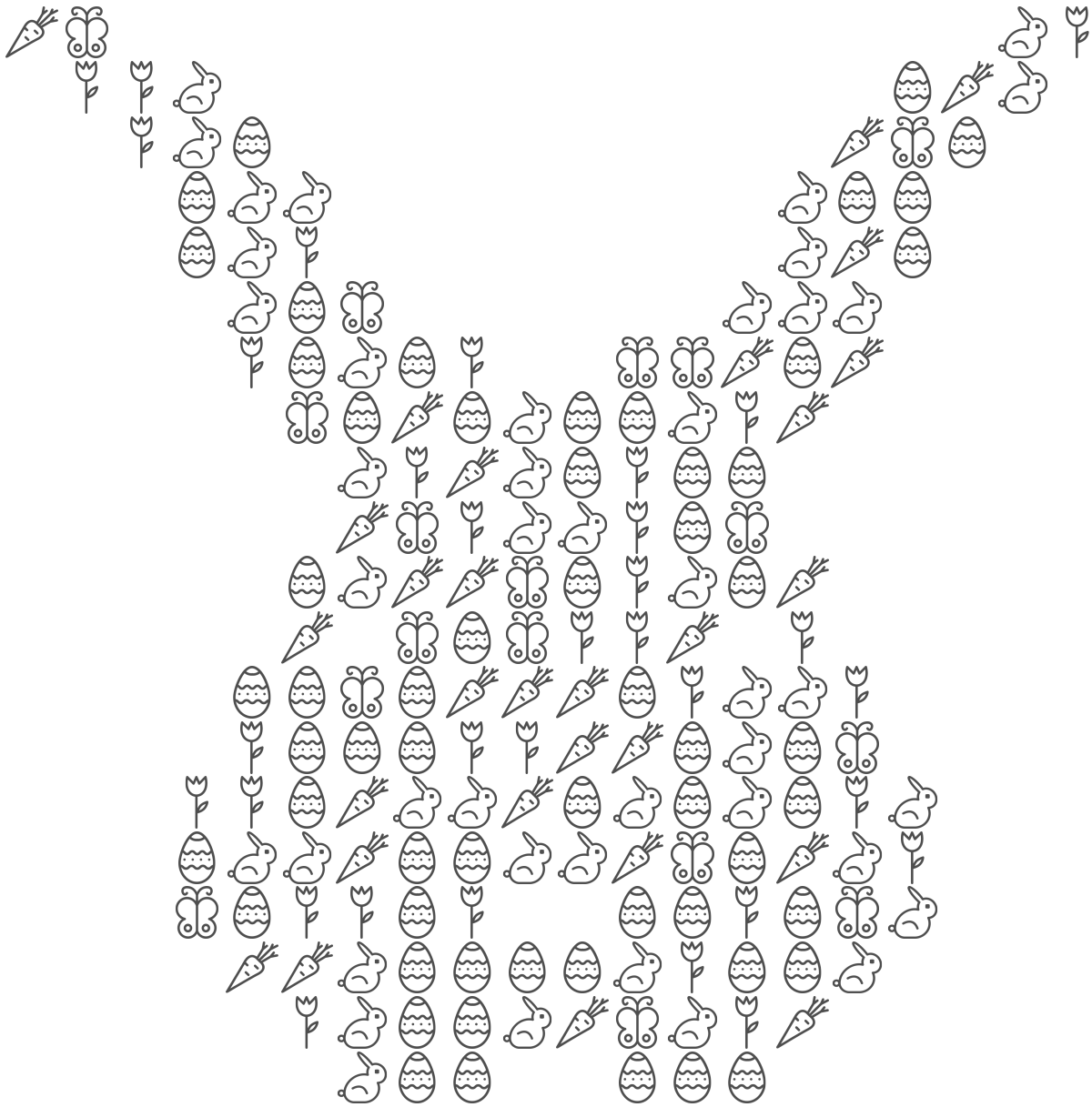

Déterminez la fréquence, la fréquence relative et le pourcentage (à une décimale près) de chaque élément.

Article	Fréquence	Fréquence relative	Pourcentage
	17	$17/180$	9.4%
	29	$29/180$	16.1%
	59	$59/180$	32.8%
	43	$43/180$	23.9%
	32	$32/180 = 8/45$	17.8%

Joyeuses Pâques de MathsLibres.com !