Fréquences des articles de Pâques (A)

Nom: _____ Date: _____ Note: _____

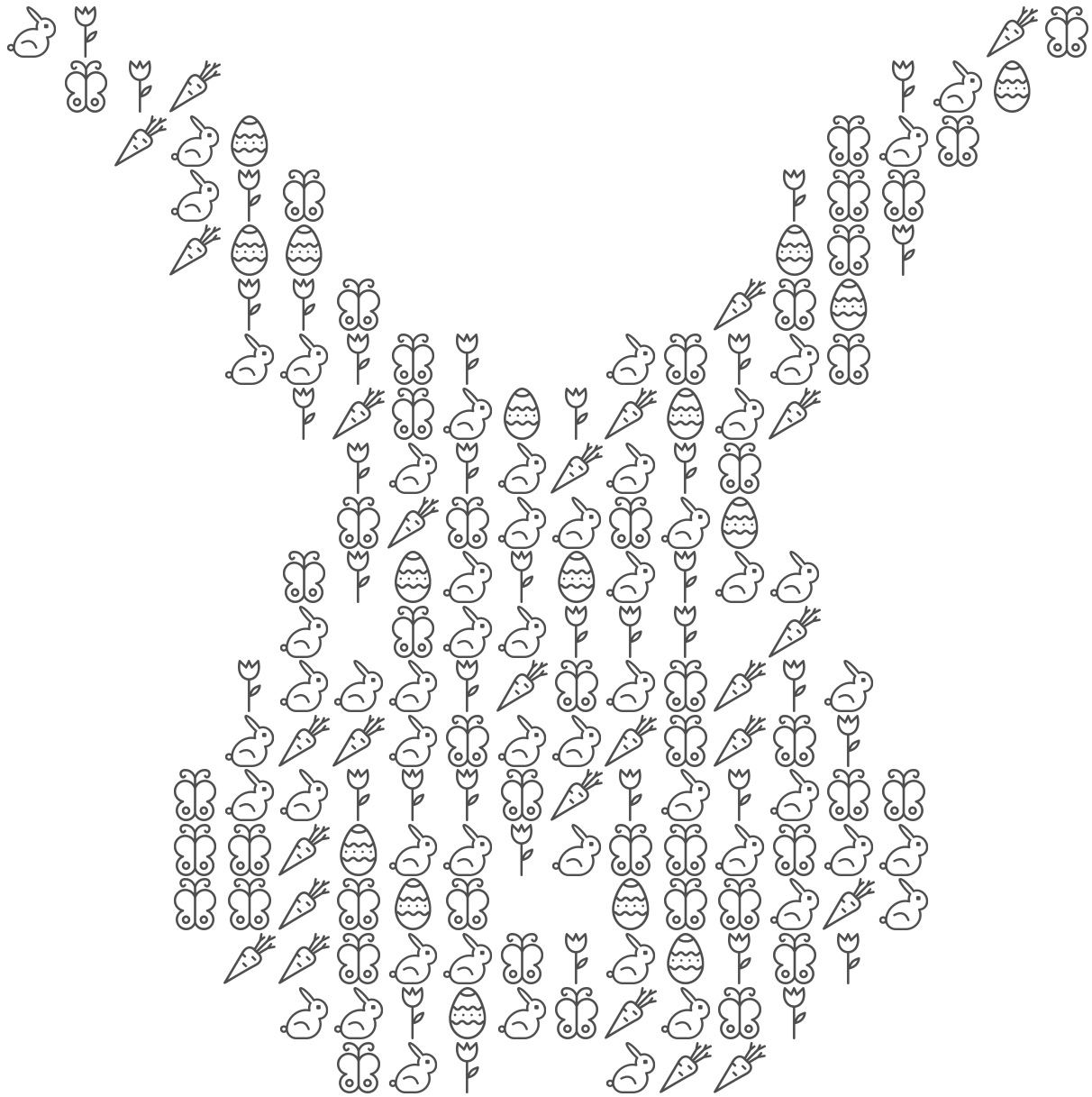

Déterminez la fréquence, la fréquence relative et le pourcentage (à une décimale près) de chaque élément.

Article	Fréquence	Fréquence relative	Pourcentage

Joyeuses Pâques de MathsLibres.com !

Fréquences des articles de Pâques (A) Réponses

Nom: _____ Date: _____ Note: _____

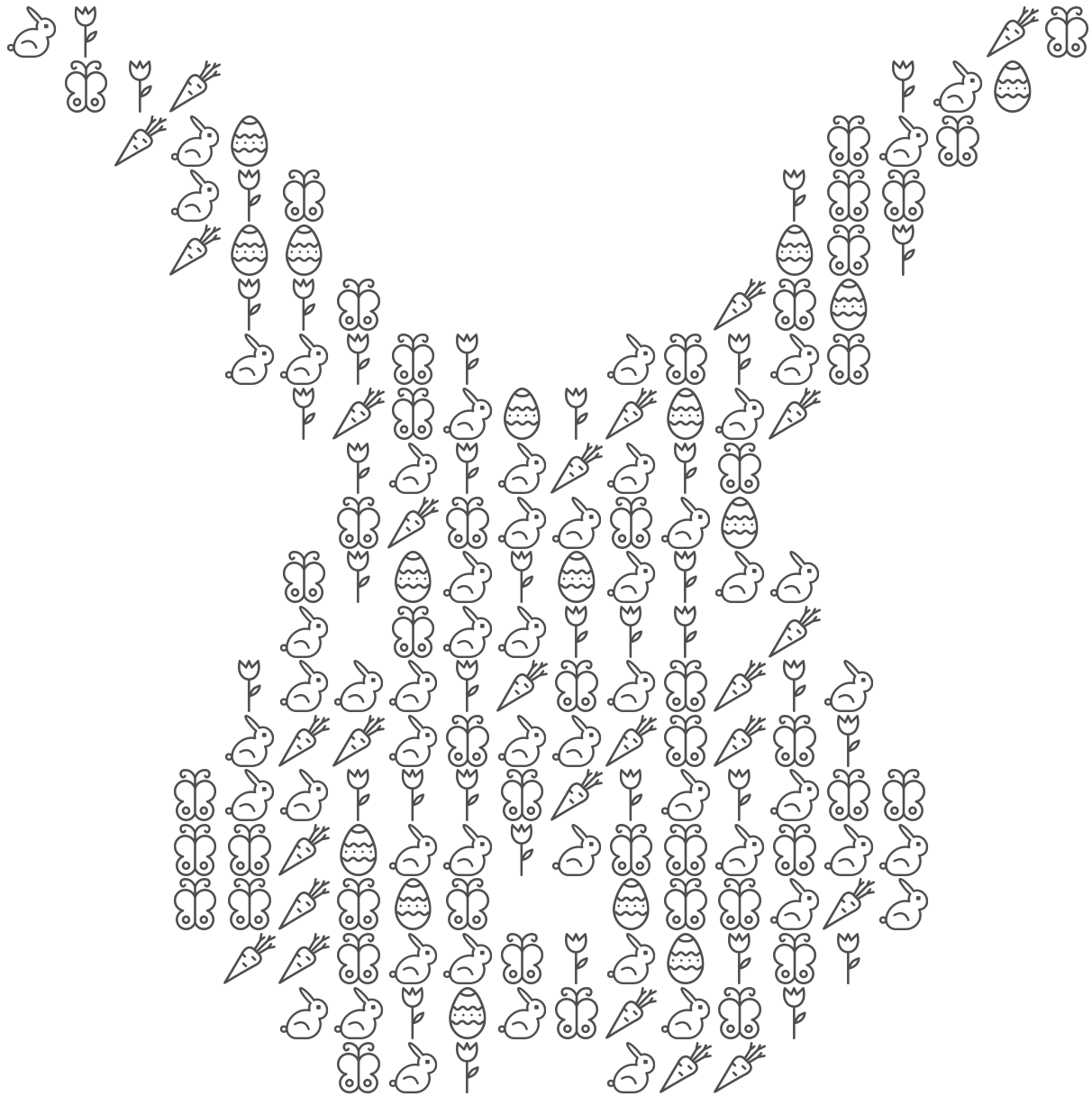

Déterminez la fréquence, la fréquence relative et le pourcentage (à une décimale près) de chaque élément.

Article	Fréquence	Fréquence relative	Pourcentage
	46	$46/180 = 23/90$	25.6%
	26	$26/180 = 13/90$	14.4%
	16	$16/180 = 4/45$	8.9%
	54	$54/180 = 3/10$	30%
	38	$38/180 = 19/90$	21.1%

Joyeuses Pâques de MathsLibres.com !