Comptage Halloween (I)

Comptez le nombre d'objects dans chaque groupe.

____

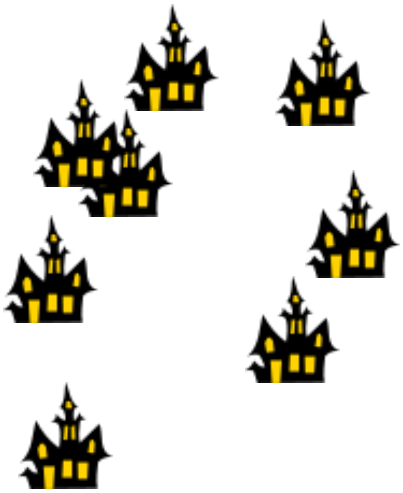

____

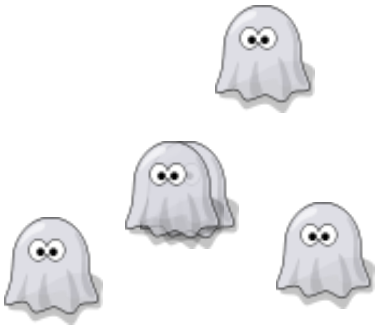

____

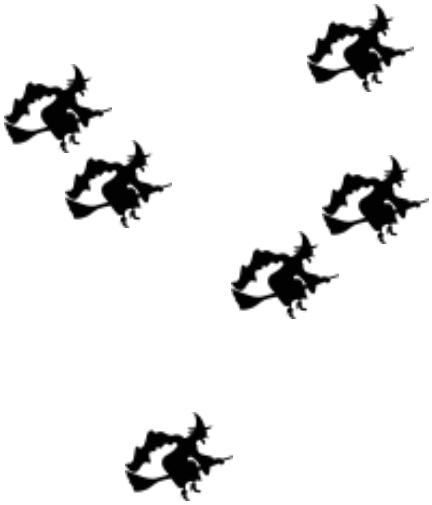

____

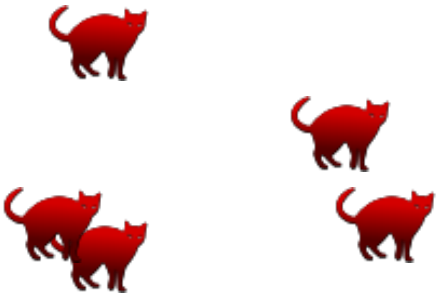

Joyeuse Halloween de la part de Mathslibres.com!

Comptage Halloween (I) Réponses

Comptez le nombre d'objects dans chaque groupe.

8

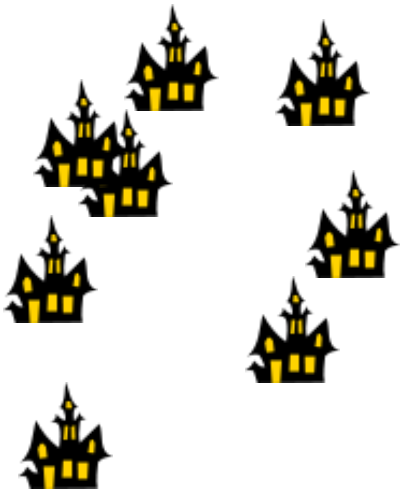

5

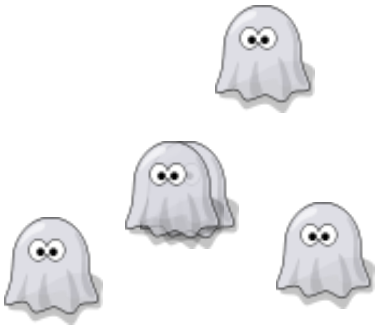

6

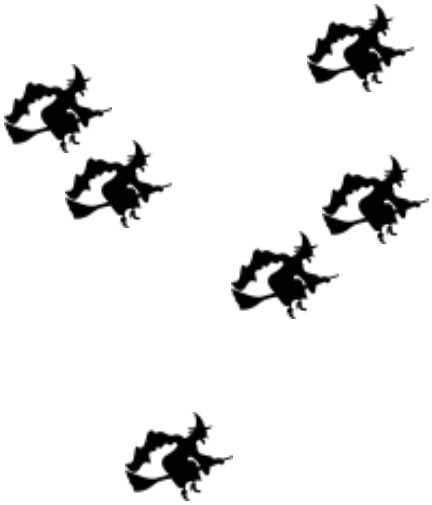

5

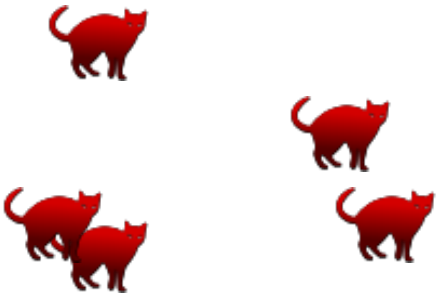

Joyeuse Halloween de la part de Mathslibres.com!