Facteur d'Échelle (G)

Nom: _____ Date: _____

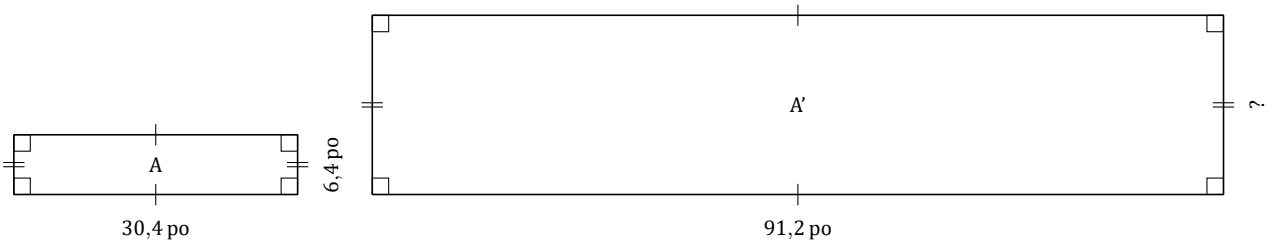

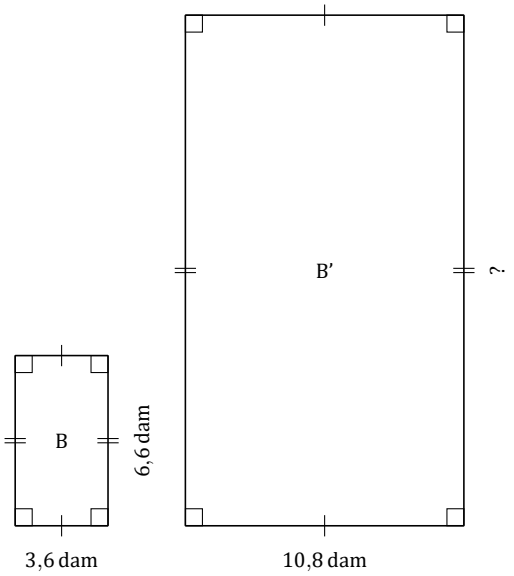

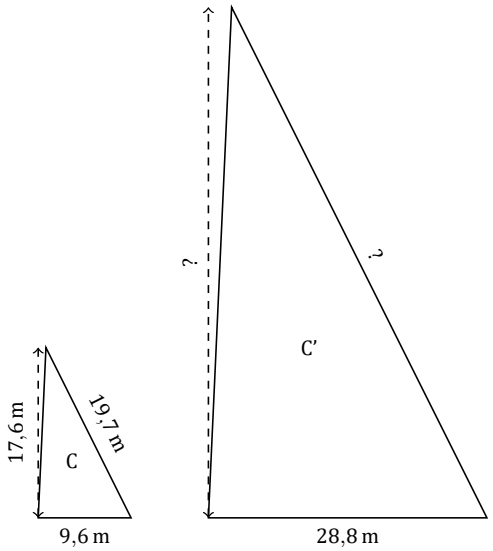

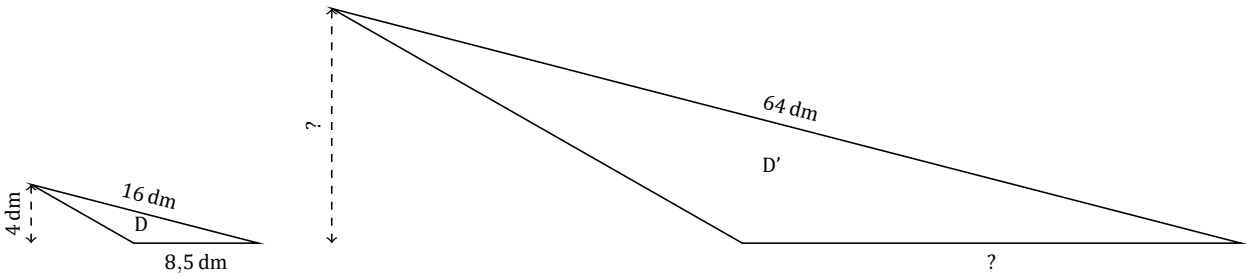

Déterminez le facteur d'échelle pour chaque paire des figures et marquez les longueurs manquantes.

Facteur d'Échelle (G) Réponses

Nom: _____ Date: _____

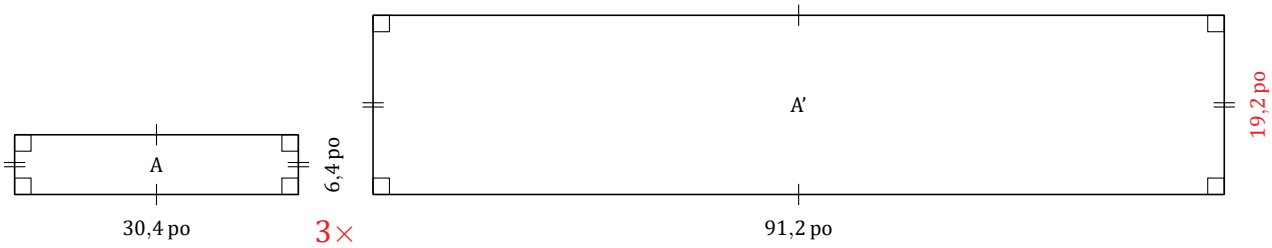

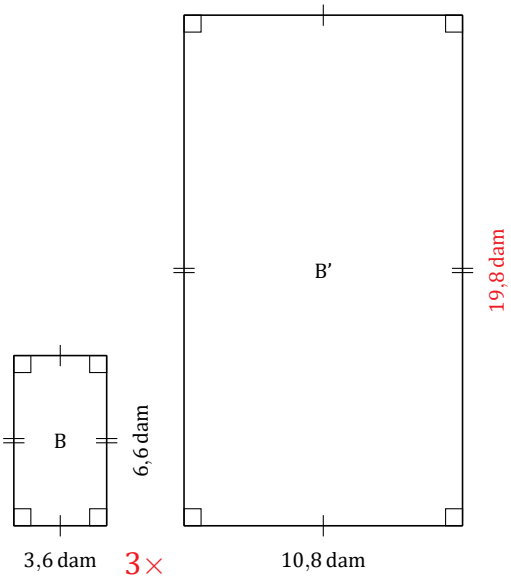

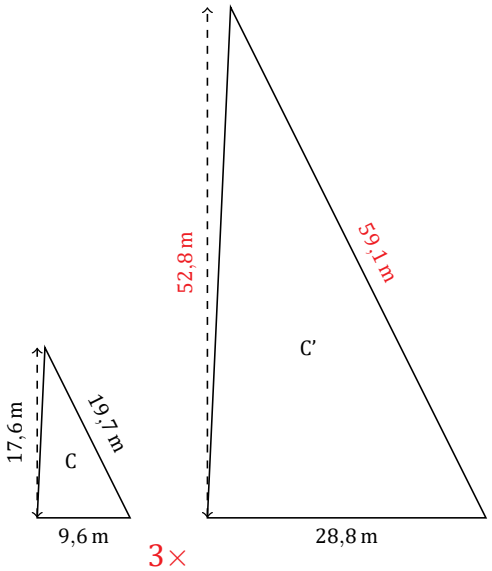

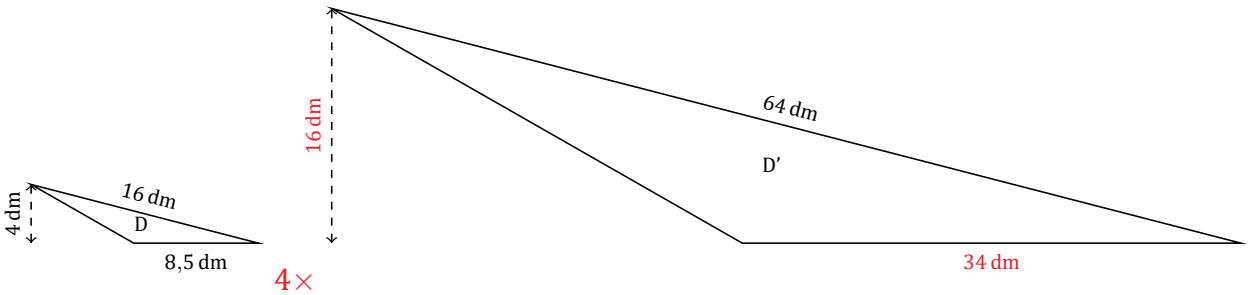

Déterminez le facteur d'échelle pour chaque paire des figures et marquez les longueurs manquantes.