Facteur d'Échelle (B)

Nom: _____ Date: _____

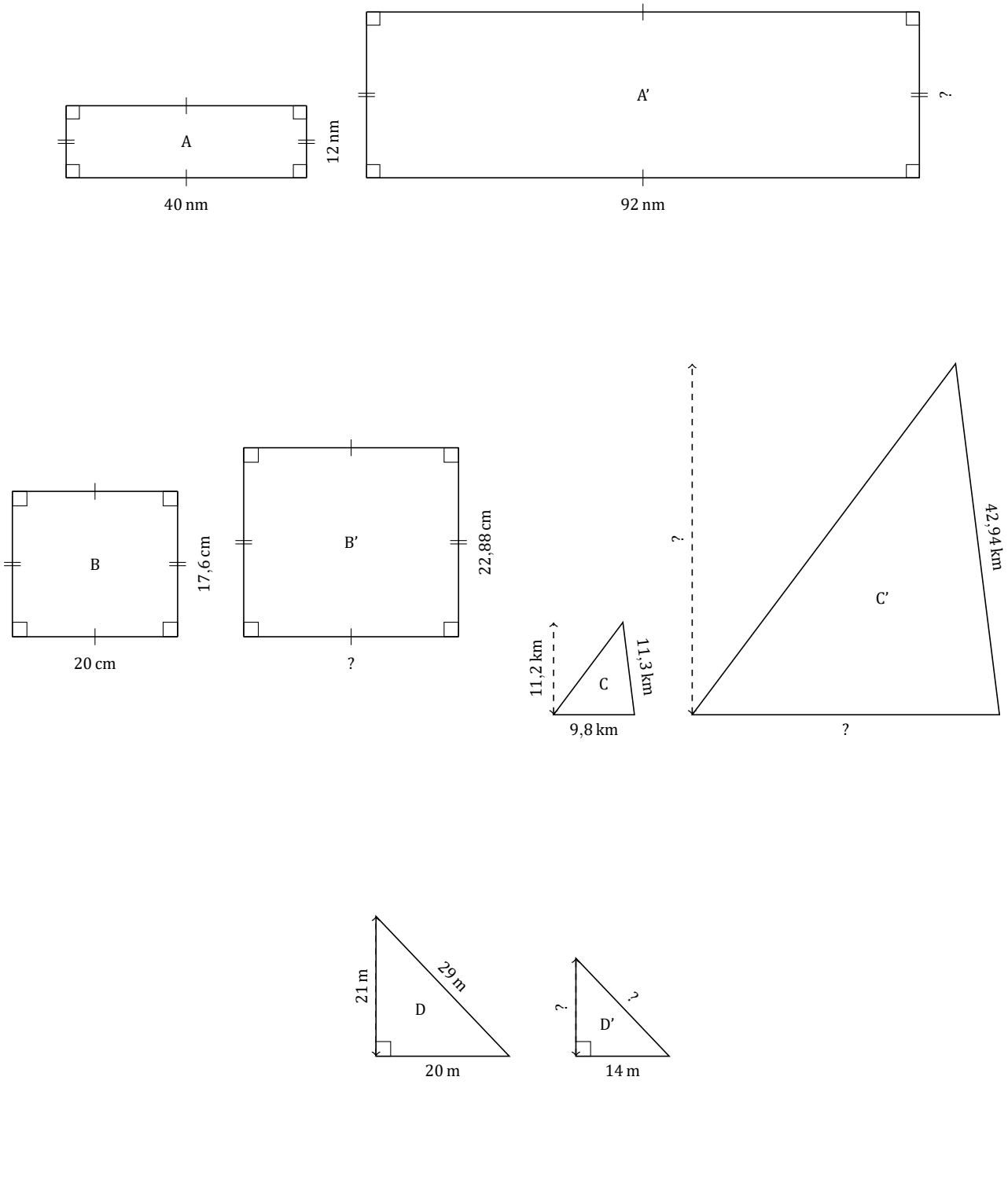

Déterminez le facteur d'échelle pour chaque paire de figures et marquez les longueurs manquantes.

Facteur d'Échelle (B) Réponses

Nom: _____ Date: _____

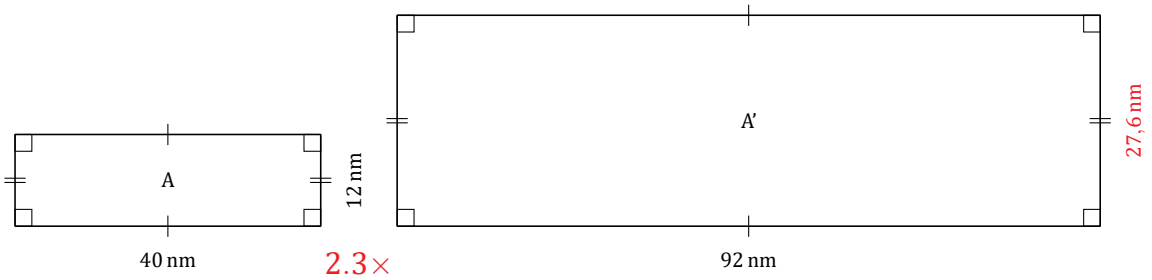

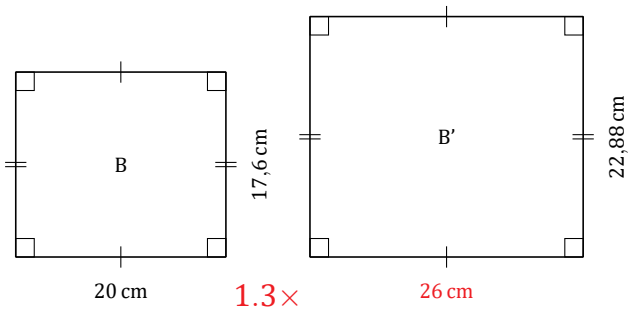

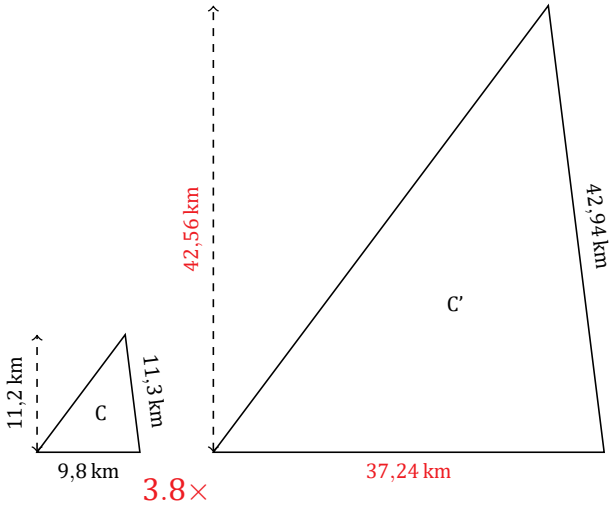

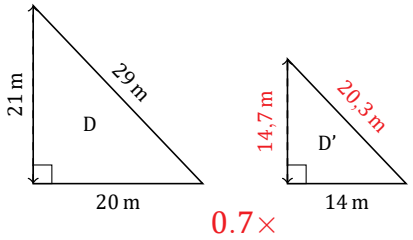

Déterminez le facteur d'échelle pour chaque paire de figures et marquez les longueurs manquantes.