Facteur d'Échelle (C)

Nom: _____ Date: _____

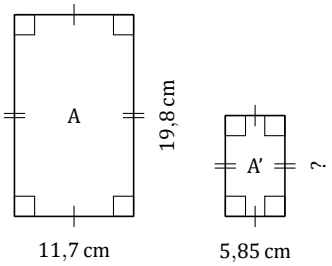

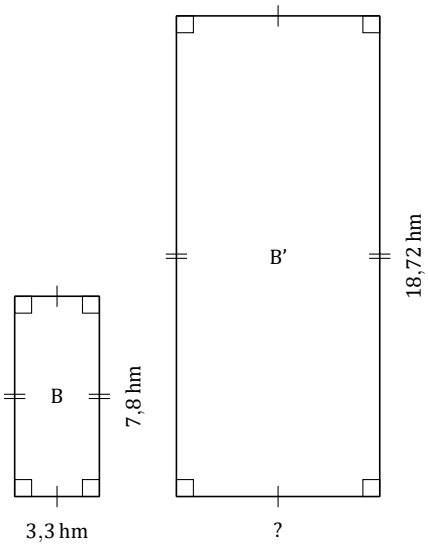

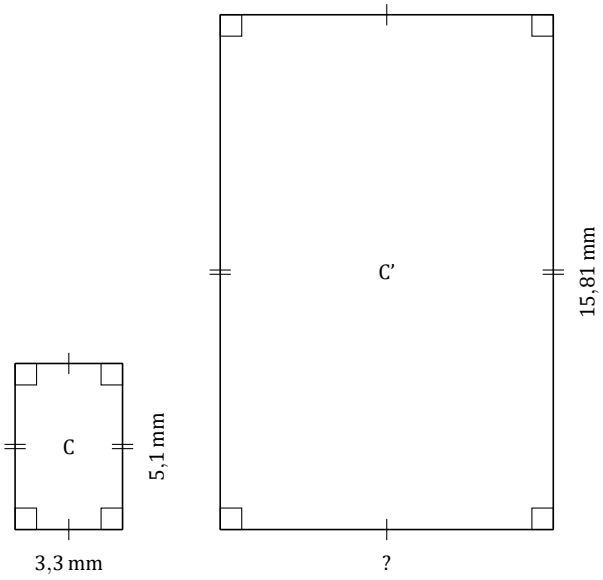

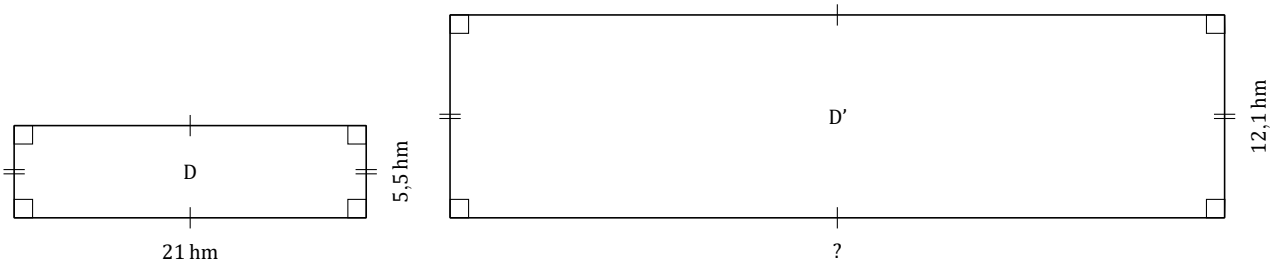

Déterminez le facteur d'échelle pour chaque figure et marquez les longueurs manquantes.

Facteur d'Échelle (C) Réponses

Nom: _____ Date: _____

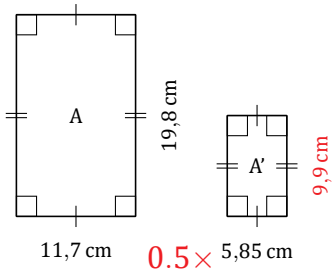

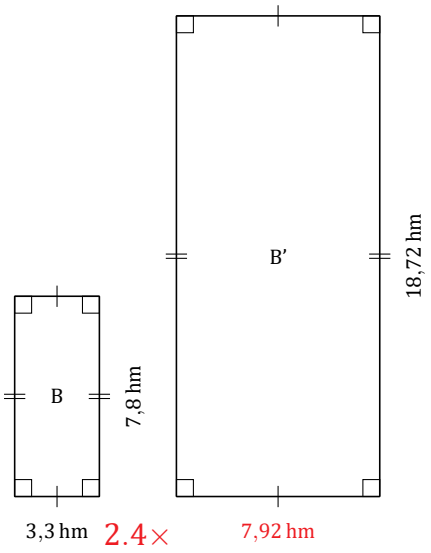

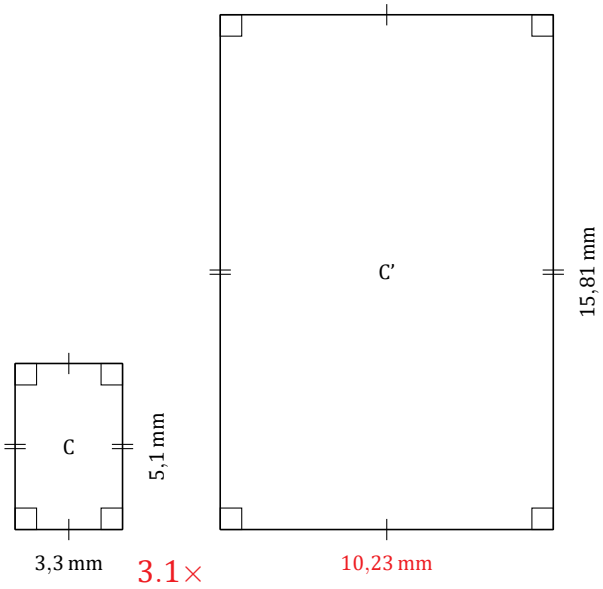

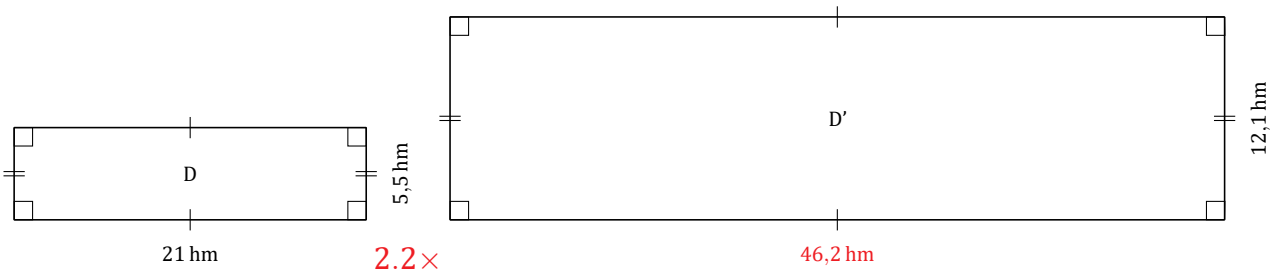

Déterminez le facteur d'échelle pour chaque figure et marquez les longueurs manquantes.