# Modèles d'un Ensemble (D)

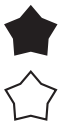

Dans cet ensemble
il y a 2 figures
et 1 est coloriée.

$$\frac{\text{1 figure coloriée}}{\text{2 figures dans cet ensemble}} = \frac{1}{2}$$

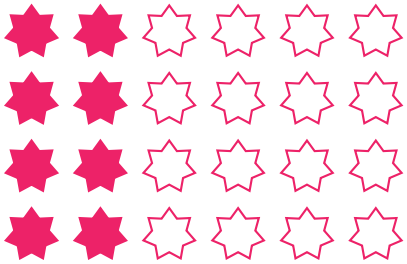

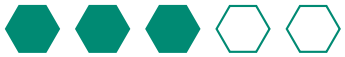

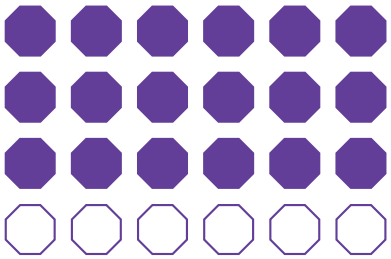

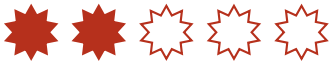

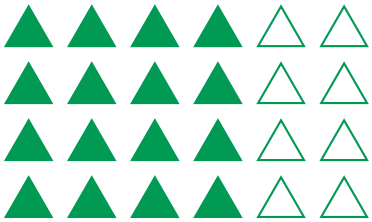

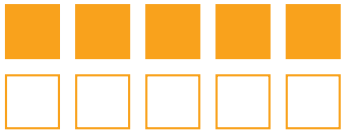

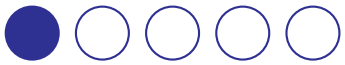

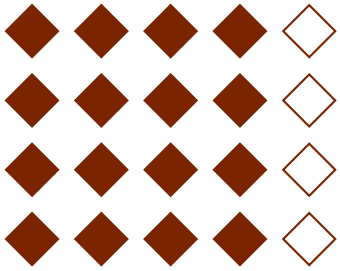

Écrivez une fraction pour chacun des modèles suivants.

# Modèles d'un Ensemble (D) Réponses

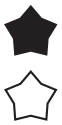

Dans cet ensemble
il y a 2 figures
et 1 est coloriée.

$$\frac{\text{1 figure coloriée}}{\text{2 figures dans cet ensemble}} = \frac{1}{2}$$

Écrivez une fraction pour chacun des modèles suivants.

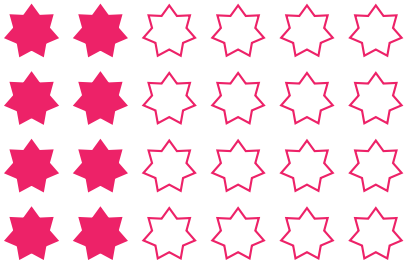

$$\frac{8}{24} = \frac{1}{3}$$

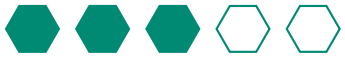

$$\frac{3}{5}$$

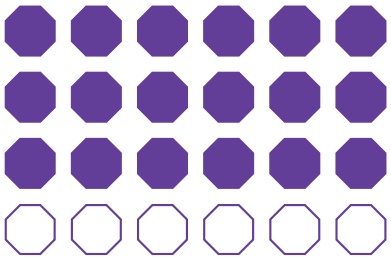

$$\frac{18}{24} = \frac{3}{4}$$

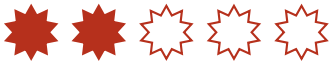

$$\frac{2}{5}$$

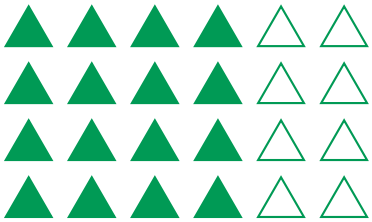

$$\frac{16}{24} = \frac{2}{3}$$

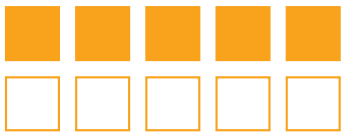

$$\frac{5}{10} = \frac{1}{2}$$

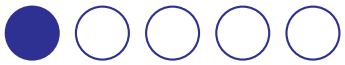

$$\frac{1}{5}$$

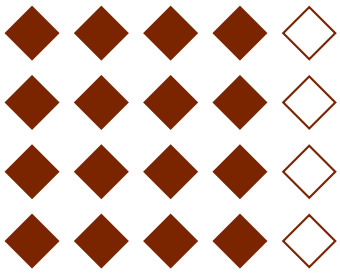

$$\frac{16}{20} = \frac{4}{5}$$