Séquence de Nombres Linéaires (J)

Remplissez les nombres qui manquent de chaque nombre linéaire.

1. 7676 7671 7661 7641

Différence commune: _____

2. 8319 8369 8419 8469 8519 8569 8619

Différence commune: _____

3. 2658 2683 2733 2783 2808 2833

Différence commune: _____

4. 609 584 534 434 409

Différence commune: _____

5. 6180 6170 6160

Différence commune: _____

6. 957 962 967 977 987 992 997 1002

Différence commune: _____

7. 7673 7653 7643 7633 7623 7613

Différence commune: _____

8. 2227 2207 2197

Différence commune: _____

Séquence de Nombres Linéaires (J) Réponses

Remplissez les nombres qui manquent de chaque nombre linéaire.

1. 7681 7676 7671 7666 7661 7656 7651 7646 7641 7636

Différence commune: -5

2. 8169 8219 8269 8319 8369 8419 8469 8519 8569 8619

Différence commune: 50

3. 2658 2683 2708 2733 2758 2783 2808 2833 2858 2883

Différence commune: 25

4. 609 584 559 534 509 484 459 434 409 384

Différence commune: -25

5. 6240 6230 6220 6210 6200 6190 6180 6170 6160 6150

Différence commune: -10

6. 957 962 967 972 977 982 987 992 997 1002

Différence commune: 5

7. 7683 7673 7663 7653 7643 7633 7623 7613 7603 7593

Différence commune: -10

8. 2227 2217 2207 2197 2187 2177 2167 2157 2147 2137

Différence commune: -10