Séquence de Nombres Linéaires (E)

Remplissez les nombres qui manquent de chaque nombre linéaire.

1.

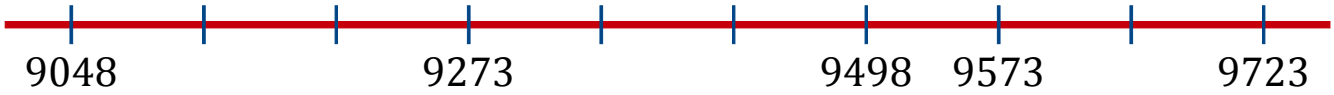

Différence commune: _____

2.

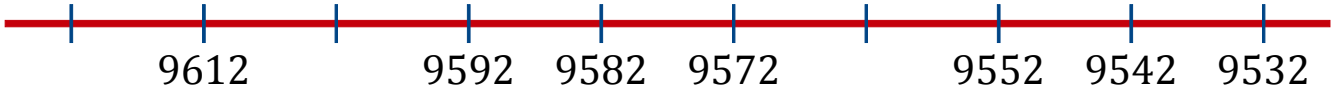

Différence commune: _____

3.

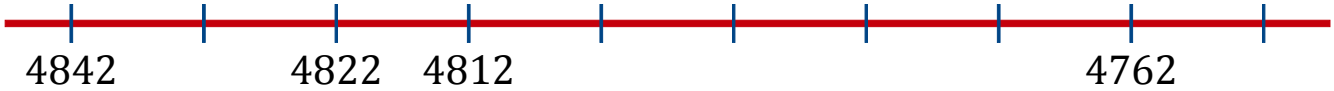

Différence commune: _____

4.

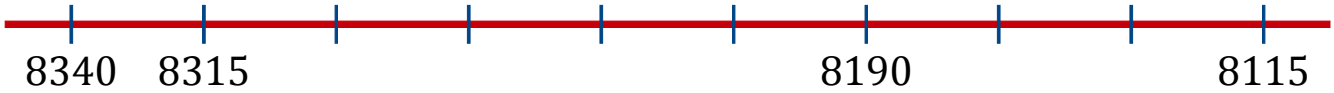

Différence commune: _____

5.

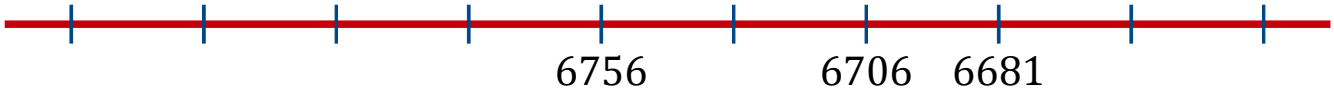

Différence commune: _____

6.

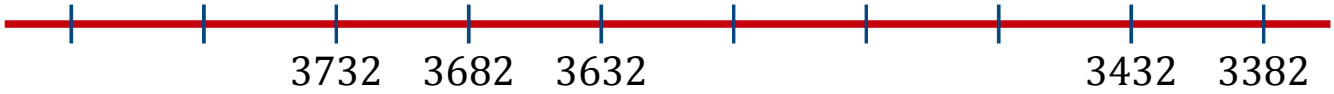

Différence commune: _____

7.

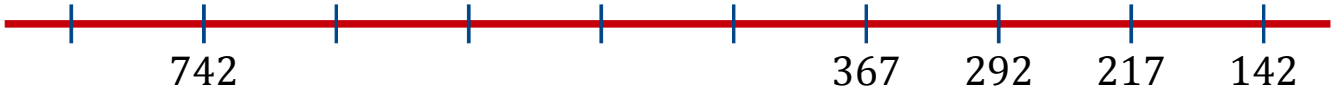

Différence commune: _____

8.

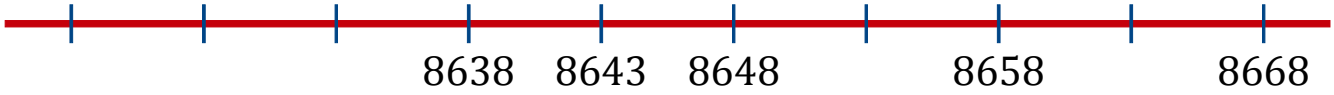

Différence commune: _____

Séquence de Nombres Linéaires (E) Réponses

Remplissez les nombres qui manquent de chaque nombre linéaire.

1. 9048 9123 9198 9273 9348 9423 9498 9573 9648 9723
Différence commune: 75

2. 9622 9612 9602 9592 9582 9572 9562 9552 9542 9532
Différence commune: -10

3. 4842 4832 4822 4812 4802 4792 4782 4772 4762 4752
Différence commune: -10

4. 8340 8315 8290 8265 8240 8215 8190 8165 8140 8115
Différence commune: -25

5. 6856 6831 6806 6781 6756 6731 6706 6681 6656 6631
Différence commune: -25

6. 3832 3782 3732 3682 3632 3582 3532 3482 3432 3382
Différence commune: -50

7. 817 742 667 592 517 442 367 292 217 142
Différence commune: -75

8. 8623 8628 8633 8638 8643 8648 8653 8658 8663 8668
Différence commune: 5