Séquence de Nombres Linéaires (J)

Remplissez les nombres qui manquent de chaque nombre linéaire.

1. 9529 9519 9509 9499

Différence commune: _____

2. 385 375 365 345 335 305

Différence commune: _____

3. 8137 8087 7987 7962 7937

Différence commune: _____

4. 1705 1555 1405 1330 1255 1180 1030

Différence commune: _____

5. 3033 3023 3013 2983 2973 2953 2943

Différence commune: _____

6. 5732 5632 5532 5332 5132

Différence commune: _____

7. 9042 8967 8817 8592 8517 8442

Différence commune: _____

8. 3904 3879 3854 3829 3754

Différence commune: _____

Séquence de Nombres Linéaires (J) Réponses

Remplissez les nombres qui manquent de chaque nombre linéaire.

1. 9589 9579 9569 9559 9549 9539 9529 9519 9509 9499
   Différence commune: -10

2. 395 385 375 365 355 345 335 325 315 305
   Différence commune: -10

3. 8162 8137 8112 8087 8062 8037 8012 7987 7962 7937
   Différence commune: -25

4. 1705 1630 1555 1480 1405 1330 1255 1180 1105 1030
   Différence commune: -75

5. 3033 3023 3013 3003 2993 2983 2973 2963 2953 2943
   Différence commune: -10

6. 5732 5632 5532 5432 5332 5232 5132 5032 4932 4832
   Différence commune: -100

7. 9117 9042 8967 8892 8817 8742 8667 8592 8517 8442
   Différence commune: -75

8. 3979 3954 3929 3904 3879 3854 3829 3804 3779 3754
   Différence commune: -25