Séquence de Nombres Linéaires (B)

Remplissez les nombres qui manquent de chaque nombre linéaire.

1. 9377 9277 9252

Différence commune: _____

2. 4531 4456 4381 4306 4231 4081 3856

Différence commune: _____

3. 9029 8829 8329 8229 8129

Différence commune: _____

4. 9149 9049 8549

Différence commune: _____

5. 7626 7551 7401 7326 7101 7026

Différence commune: _____

6. 5992 5942 5917 5867

Différence commune: _____

7. 1177 1157 1137 1127 1097

Différence commune: _____

8. 3975 3925 3900 3875 3775 3750

Différence commune: _____

Séquence de Nombres Linéaires (B) Réponses

Remplissez les nombres qui manquent de chaque nombre linéaire.

1. 9402 9377 9352 9327 9302 9277 9252 9227 9202 9177
Différence commune: -25

2. 4531 4456 4381 4306 4231 4156 4081 4006 3931 3856
Différence commune: -75

3. 9029 8929 8829 8729 8629 8529 8429 8329 8229 8129
Différence commune: -100

4. 9449 9349 9249 9149 9049 8949 8849 8749 8649 8549
Différence commune: -100

5. 7626 7551 7476 7401 7326 7251 7176 7101 7026 6951
Différence commune: -75

6. 6017 5992 5967 5942 5917 5892 5867 5842 5817 5792
Différence commune: -25

7. 1187 1177 1167 1157 1147 1137 1127 1117 1107 1097
Différence commune: -10

8. 3975 3950 3925 3900 3875 3850 3825 3800 3775 3750
Différence commune: -25