Compte de Pièces de Monnaie (F)

Quelle est la valeur totale de chaque collection de pièces de monnaie?

1.

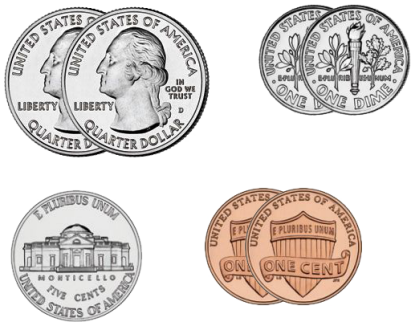

= ?

2.

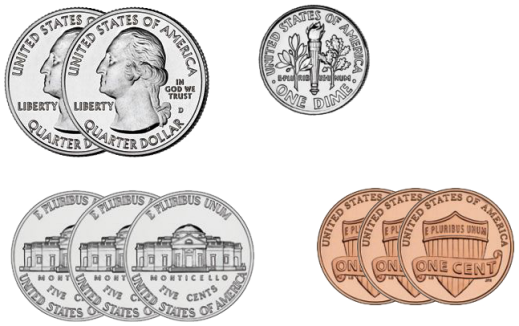

= ?

3.

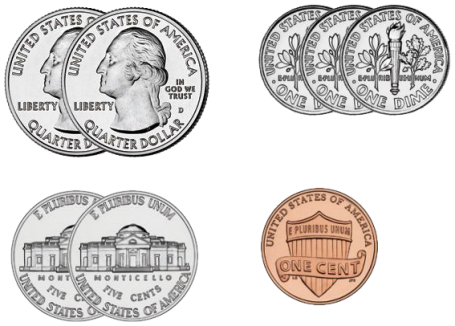

= ?

4.

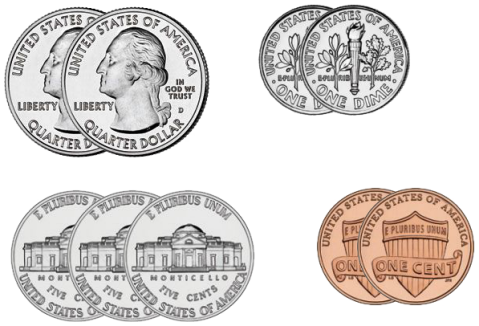

= ?

5.

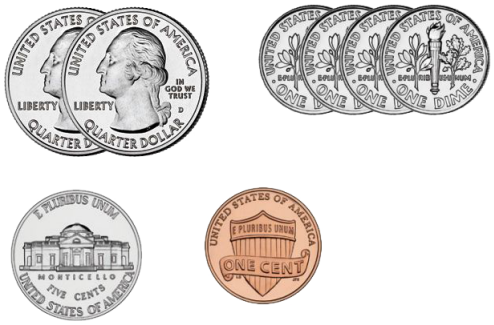

= ?

6.

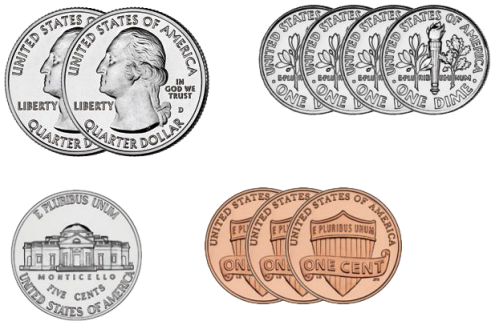

= ?

7.

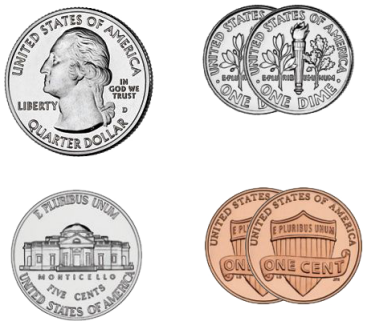

= ?

8.

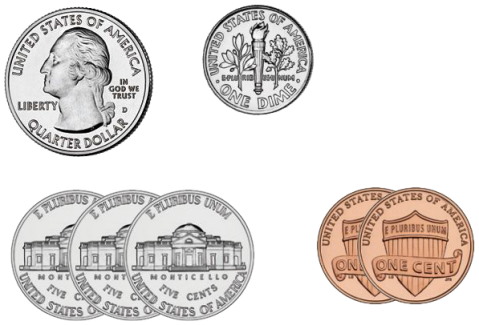

= ?

Images de pièces de monnaie provenantes de la Monnaie des États-Unis